Teoría 2º E.E.
Semana del 30 de marzo al 5 de abril

NOMBRE_____

1- Clasifica e invierte estos intervalos:

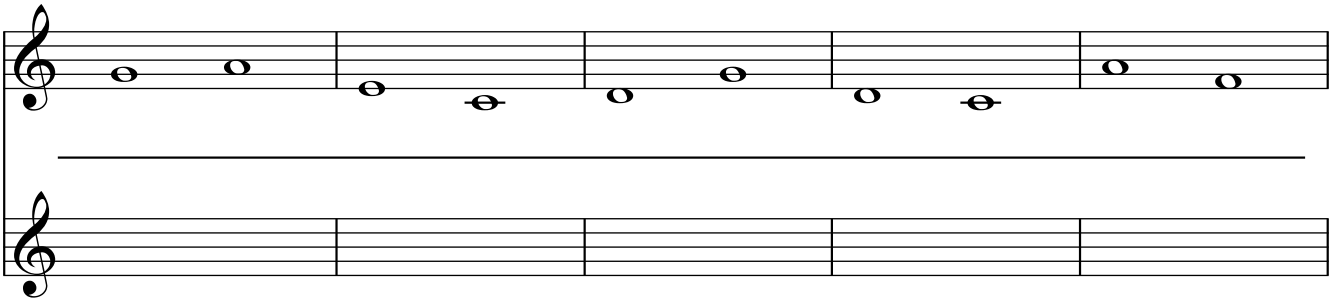

_____

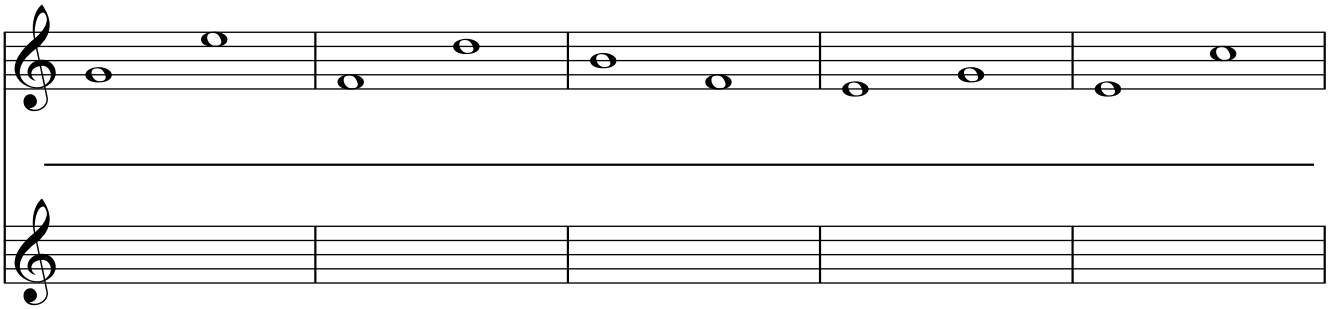

_____

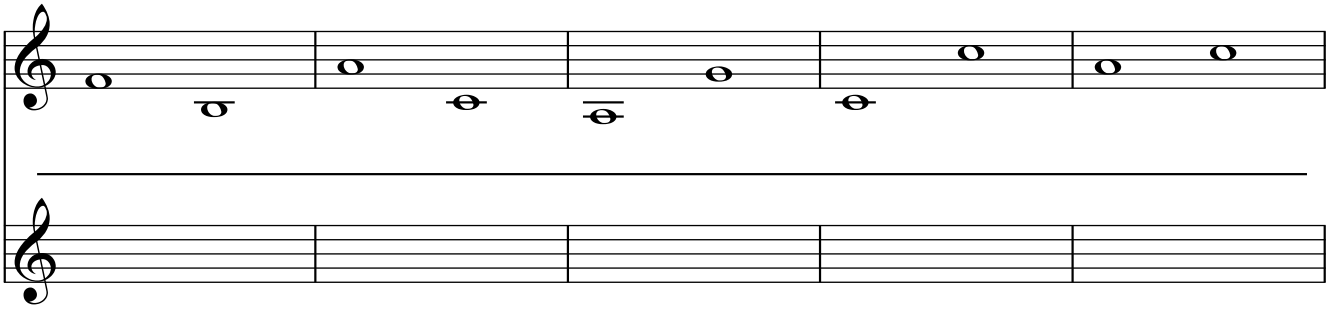

_____

2-

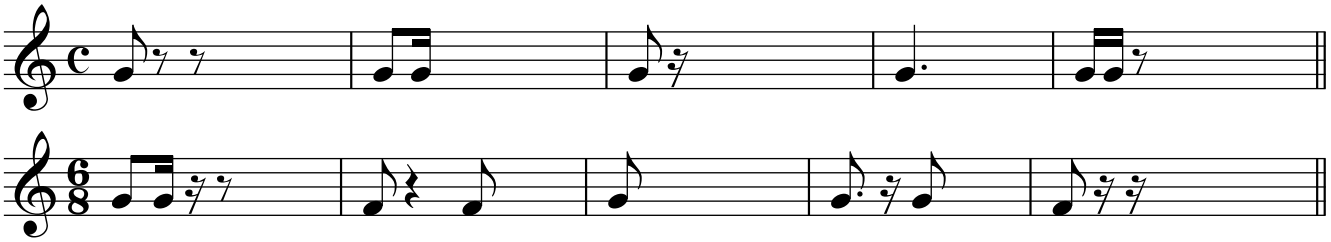

Completa estos compases con figuras y silencios:

Pon debajo de cada nota su nombre:

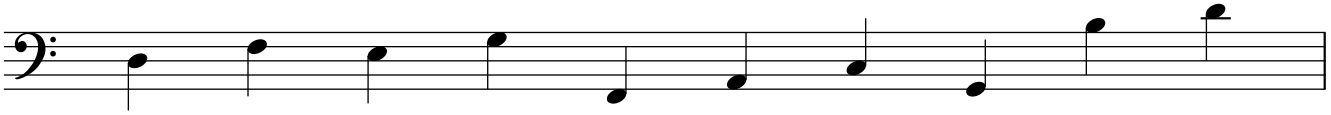

_____

Copyright © Ana Madorrán 2020

3.- Dibuja estas tonalidades e indica los semitonos, la tónica, la subdominante y la dominante:

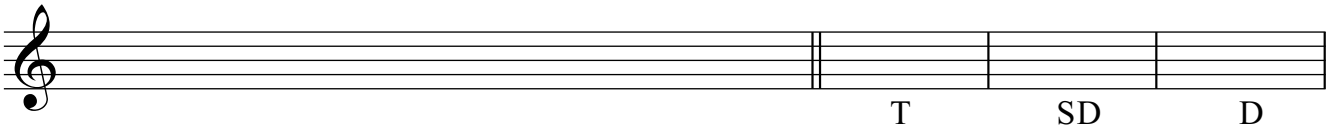

Fa Mayor

T SD D

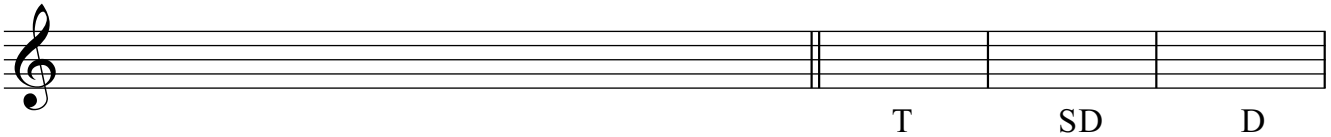

Re menor

T SD D

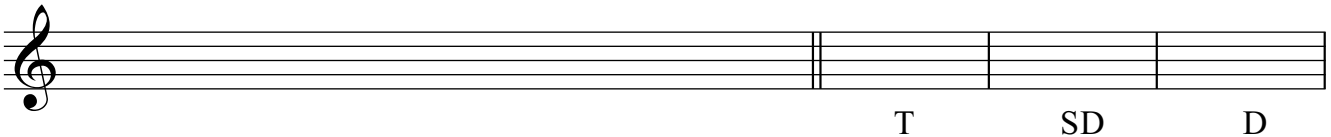

Re Mayor

T SD D

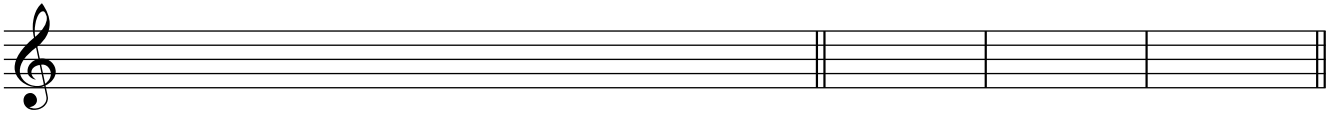

Si menor

T SD D

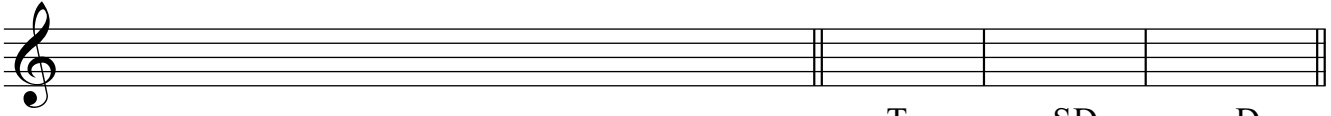

Si ♭ Mayor

T SD D

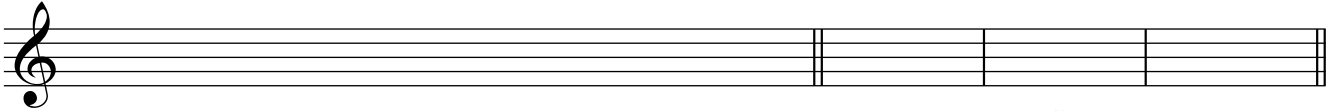

Sol menor

T SD D

5.-

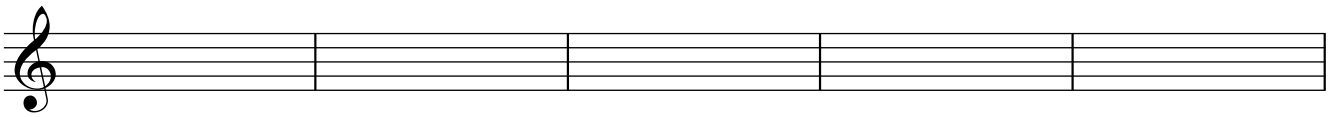

Dibuja las armaduras de las siguientes tonalidades:

Sol Mayor Sol menor Re Mayor Re menor Fa Mayor

5.-

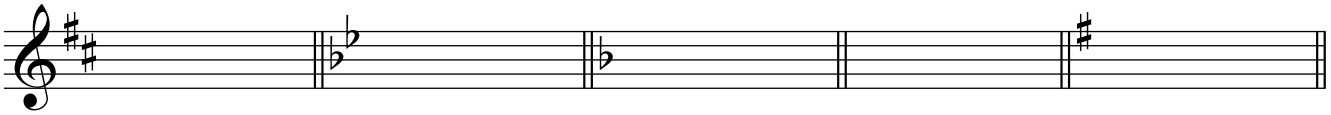

Escribe debajo de cada armadura sus tonalidades:

_____

_____

Copyright © Ana Madorrán 2018